Mniej czy więcej? (10b)

Wiedząc, że w okienkach podana jest liczba elementów
w poszczególnych zbiorach, uzupełnij arkusz tak, by wszystko się zgadzało.
Pomiędzy zbiorami wstaw znak <, > lub =.

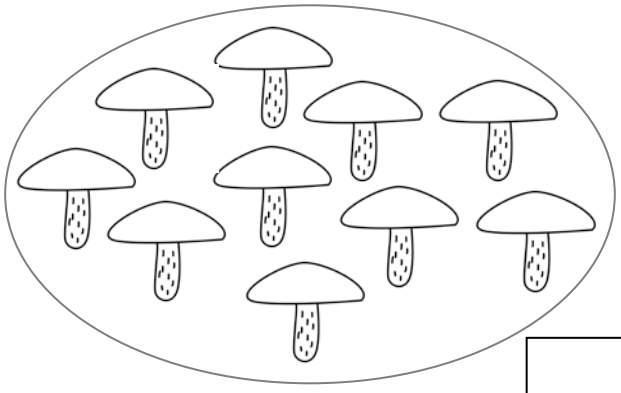

– – – –

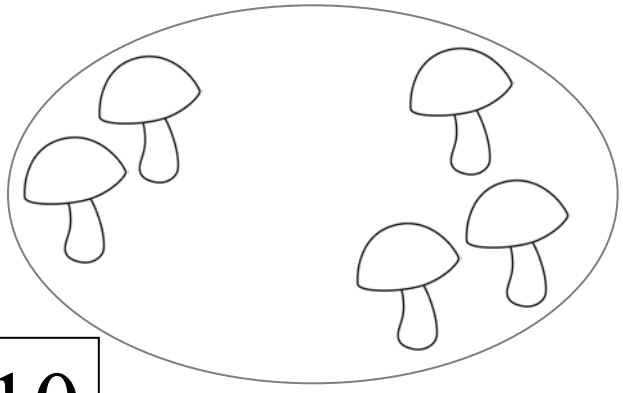

☐ 10

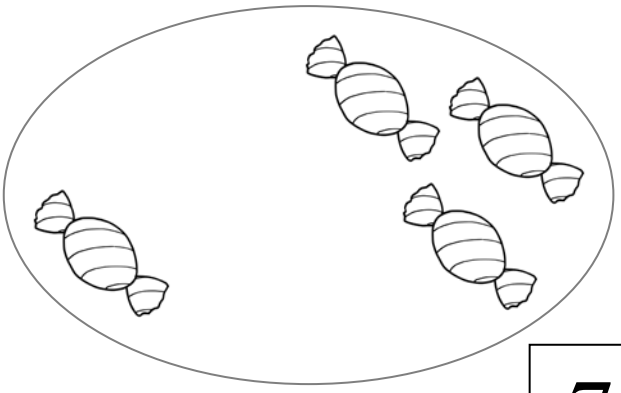

– – – –

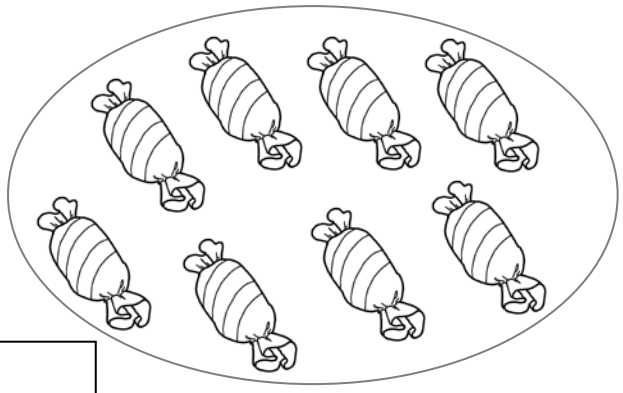

7 ☐

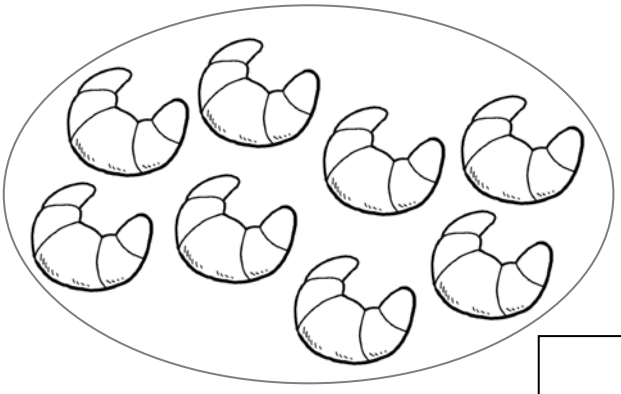

– – – –

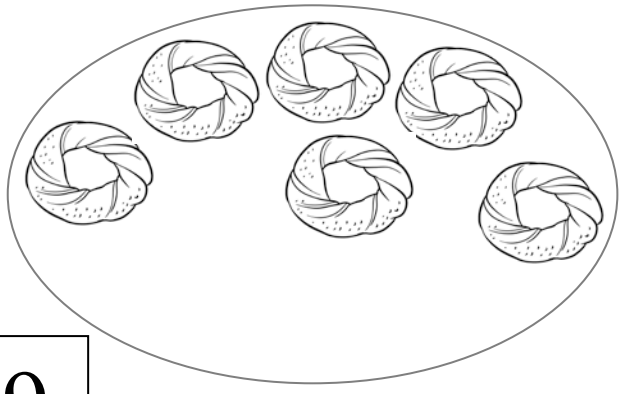

☐ 9

Copyright©SuperKid.pl